ZADANIE 2.

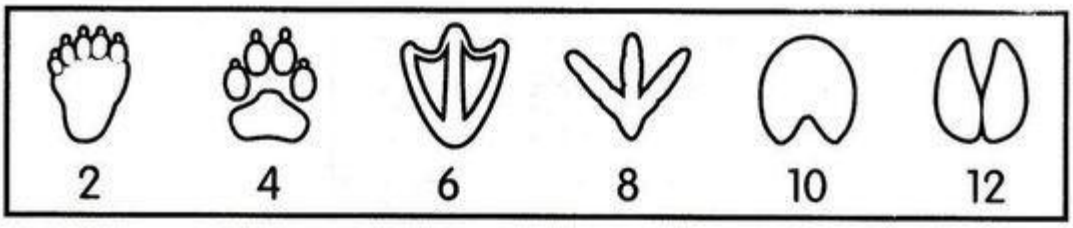

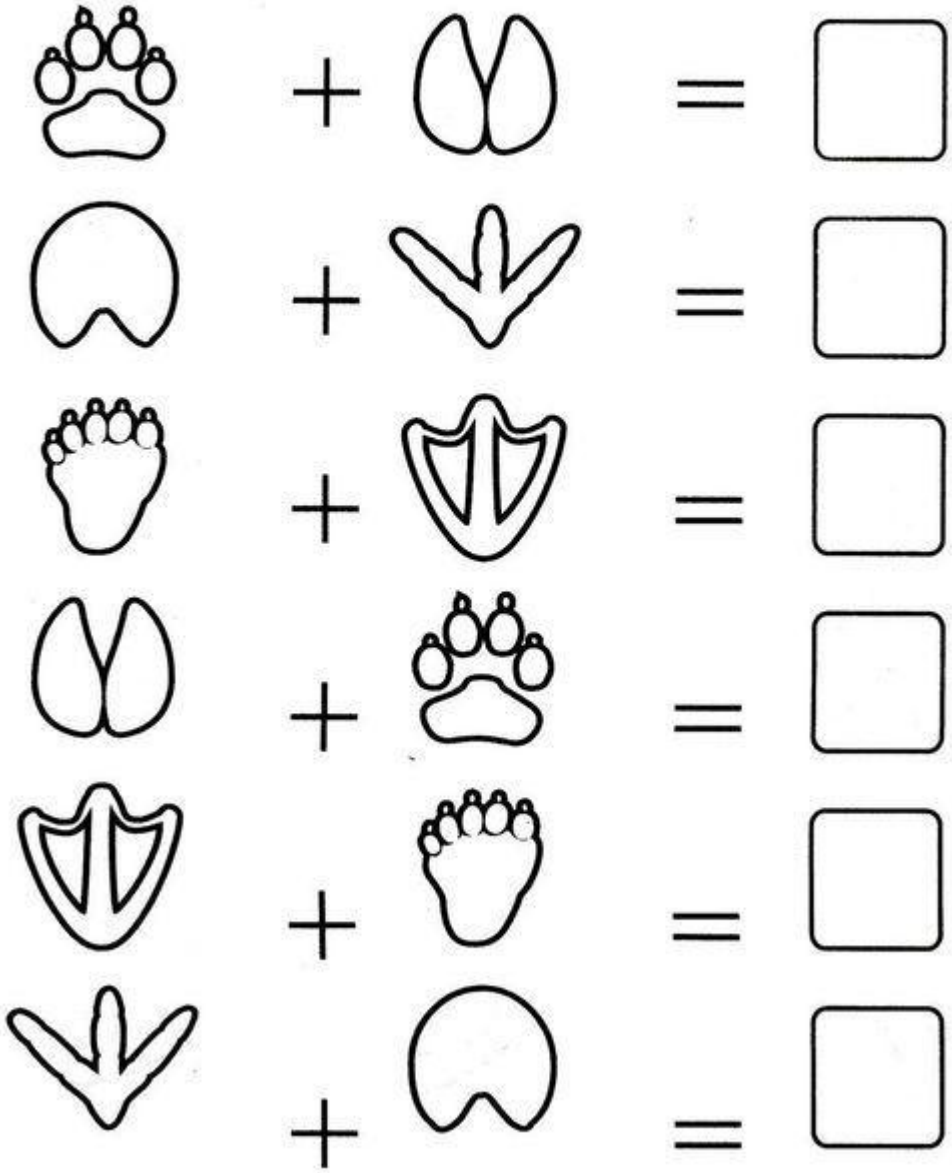

Odszukaj właściwy ślad, sprawdź jak liczba jest mu przypisana i wykonaj obliczenia. Wynik zapisz w okienku.

ped-kopilka.ru